ASHOKA PUBLIC SCHOOL

JAMUI, BIHAR

Class I

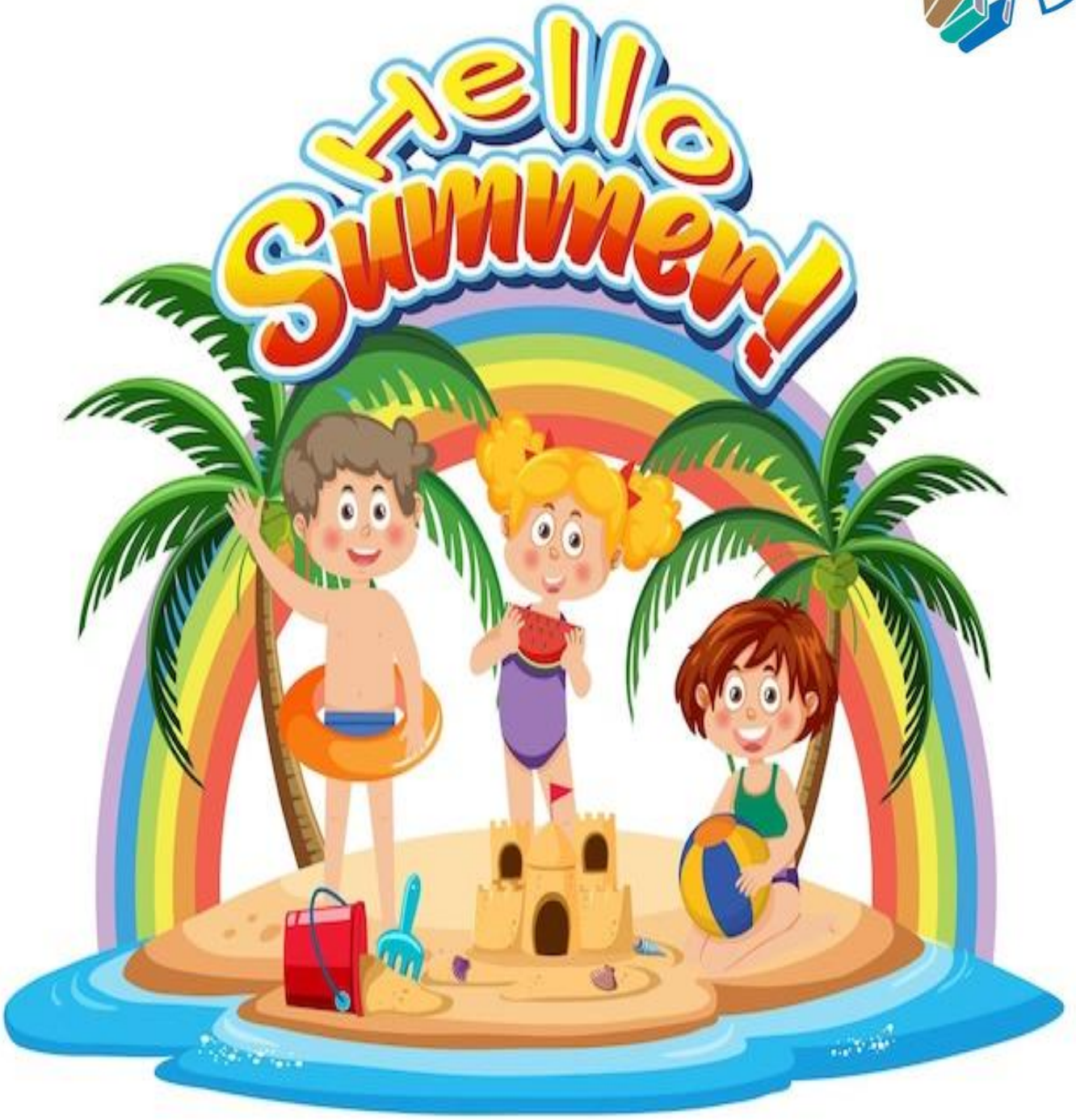

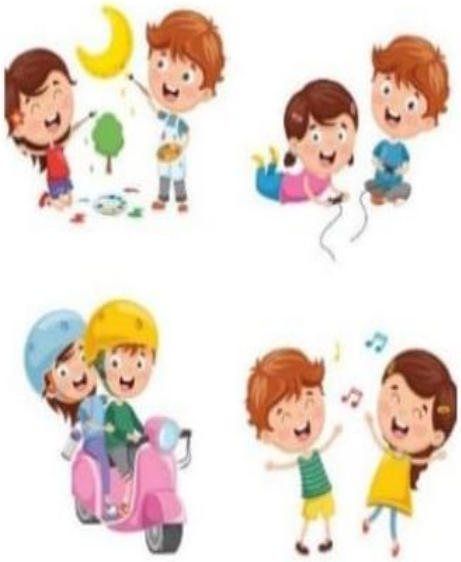

Summertime, summertime, Let's go out and pla

Time for fun, and lots of sun.

I love this kind of day!

Summertime, summertime, Swimming to stay co

Pillow fights, and late night bites.

An awesome break from school!

Summer Vacation is a time full of fun games and activities. With that there are alot of other things which you can do. For that we have planned some interesting work to make your summer full of creativity. So, go ahead and enjoy your summer break.

GUIDELINES FOR HOLIDAY HOMEWORK

- Holiday homework has to be done under the parental guidance.
- It must be done in a very neat and presentable manner.
- Revise the work done in the month of April and May for all subjects.
- Make your own time table to organize your daily routine like watchingtelevision, playing with friends, studying etc.
- Watch informative channels like Discovery kids, Animal Planet, YouTube Kids etc. to enhance your knowledge.
- Converse in English with your parent.
- Holiday Homework should be submitted in a folder by 3rd July 2023 (Monday). It must be labelled properly with the name, class and roll number of the child.

Looking forward to see you soon.

HAPPY HOLIDAYS!

MATHEMATICS

Q 1:

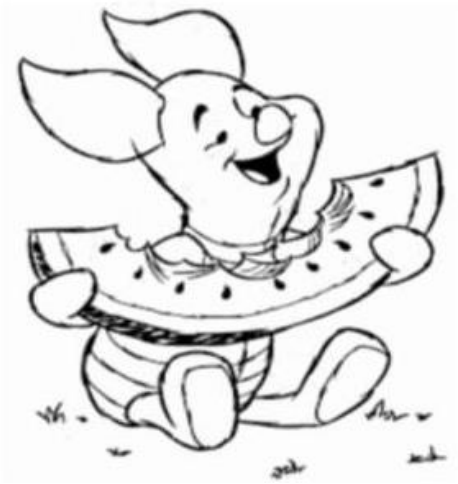

Unjumble the ordinal names.

i	h	t	d	r

d	o	n	s	e	c

t	i	f	s	r

t	h	h	g	e	i

i	n	n	h	t

f	r	o	u	h	t

v	e	s	e	h	t	n

Q2:

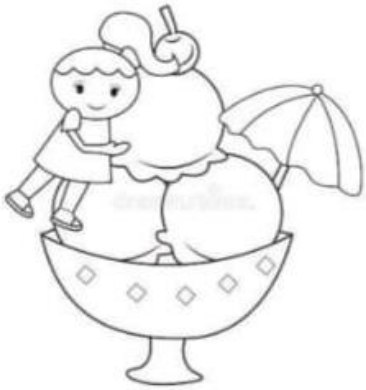

Add the numbers.

TO	TO	TO	TO
42	53	64	38
+ 12	+ 25	+ 33	+ 10

TO	TO	TO	TO
14	20	37	40
+ 25	+ 38	+ 42	+ 30

TO	TO	TO	TO
33	61	52	82
+ 54	+ 25	+ 32	+ 44

Q3:

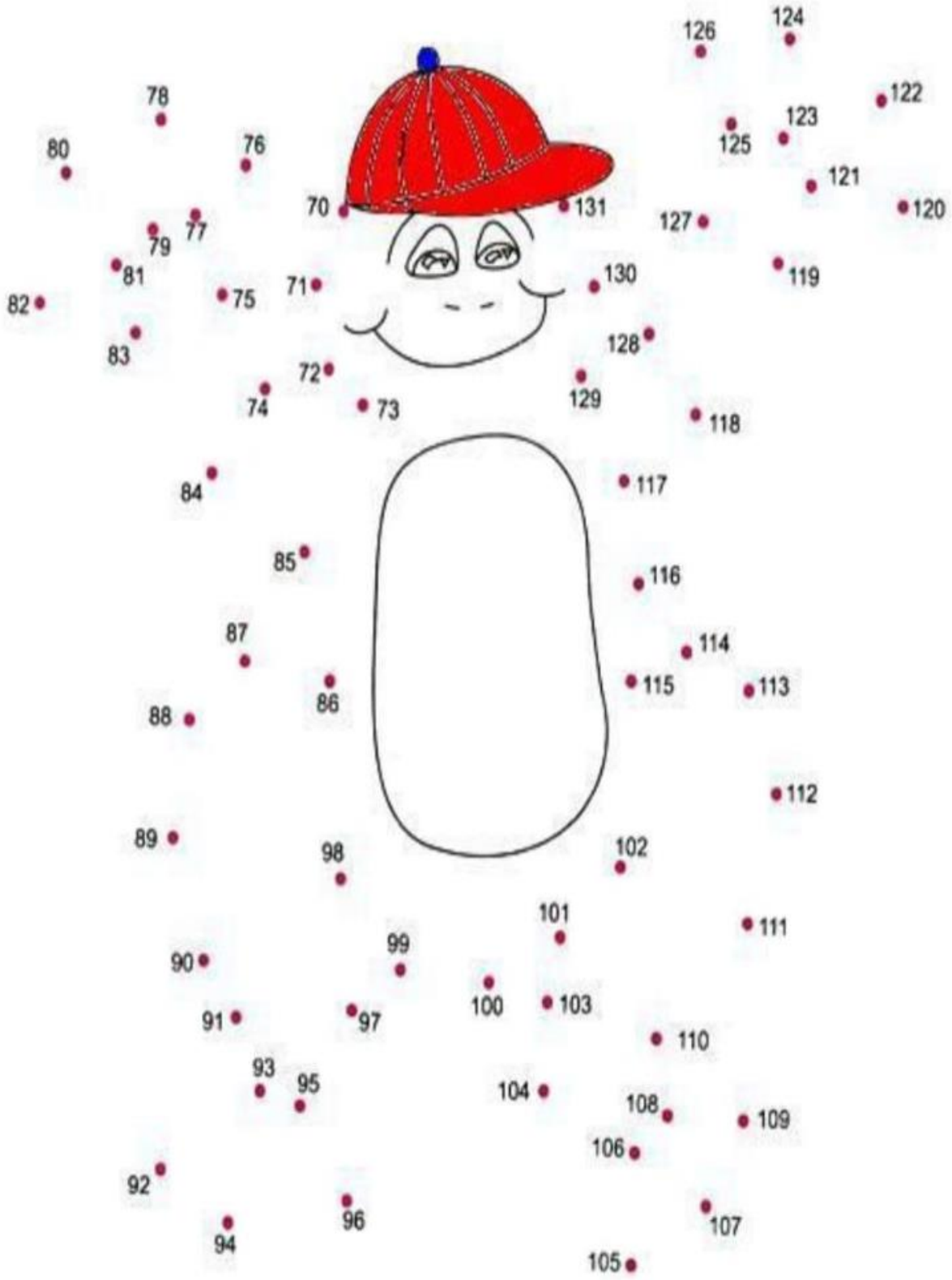

Join the dots from 70-131 and find out what you have made.Also,colour it.

Q4:

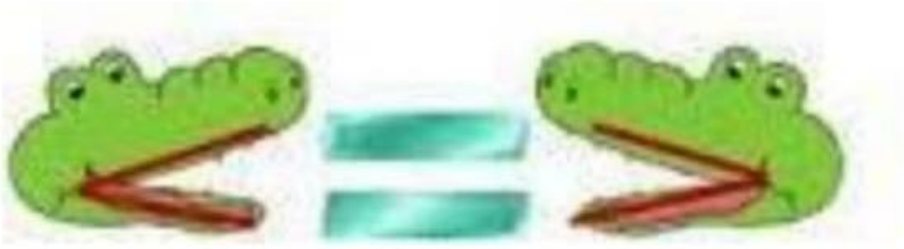

Put the Sign of greater than, equal to and less than.

11 ◯ 20	2 ◯ 5
19 ◯ 18	9 ◯ 1
12 ◯ 17	10 ◯ 10
14 ◯ 15	8 ◯ 3
23 ◯ 23	22 ◯ 29
30 ◯ 25	28 ◯ 27

Q5:

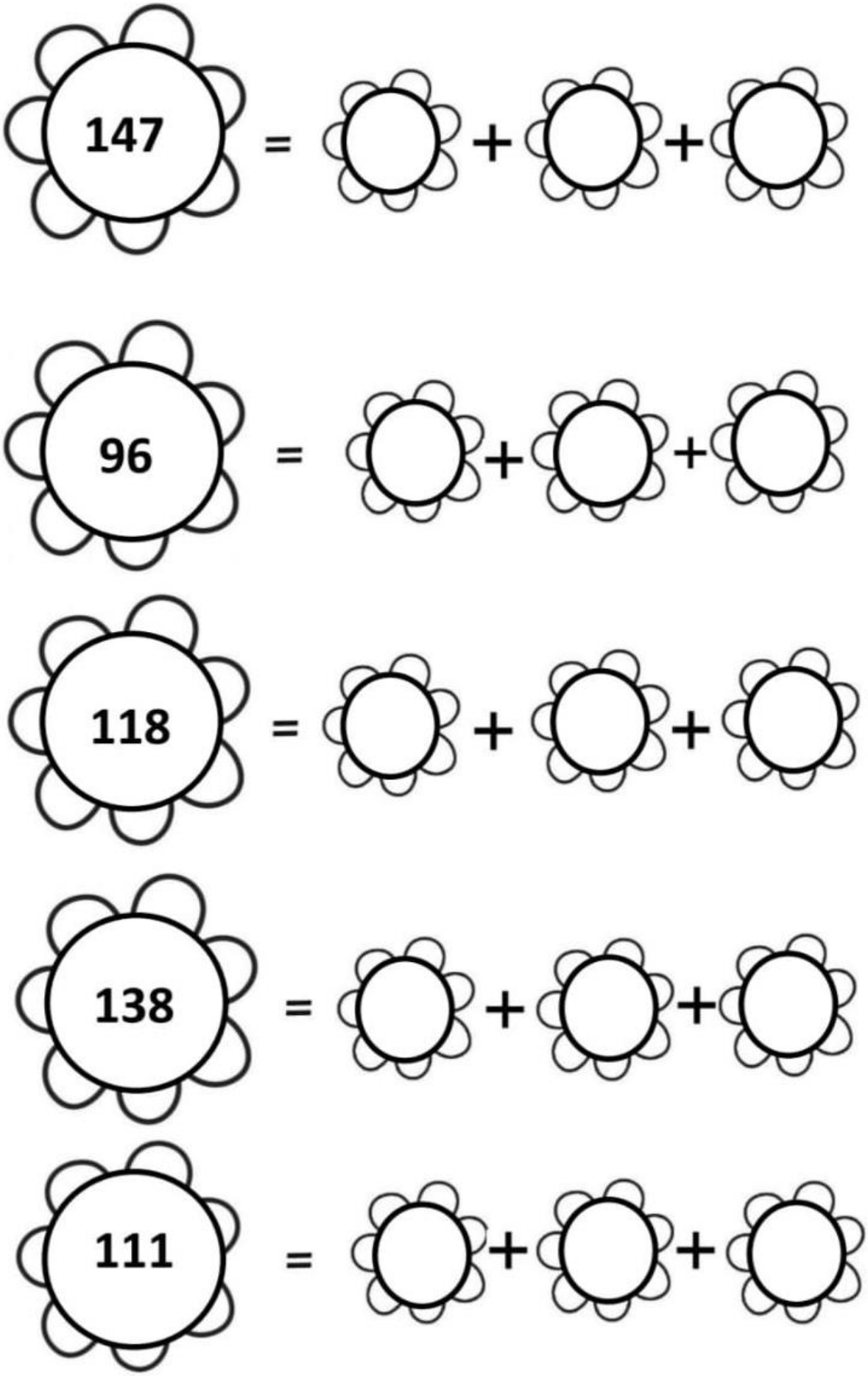

Expand the numbers.

ENVIRONMENTAL SCIENCE

Q6:

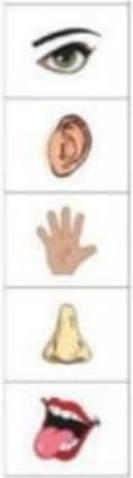

Fill in the blanks from the words given in the help box.

see - smell - hear - touch - taste

I can _____ with my eyes.

I can _____ with my ears.

I can _____ with my hands.

I can _____ with my nose.

I can _____with my tongue.

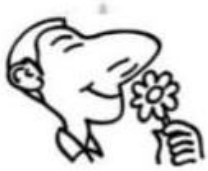

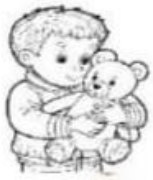

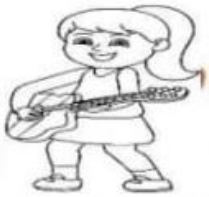

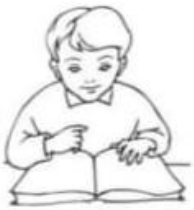

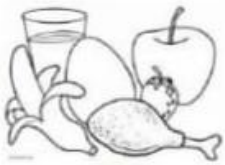

Look at the images and write the correct sense used.

Sight - Smell – Hearing - Touch - Taste

Q8: Choose the correct sight word.

and I the like see

1.

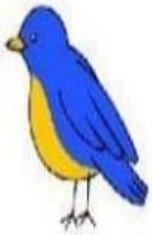

I can ___ the bird!

2.

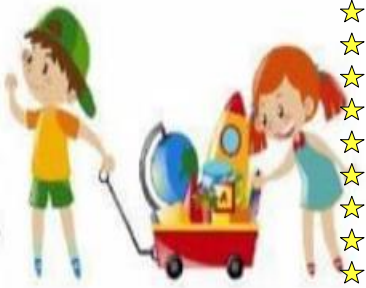

The boy __ girl play a game.

3.

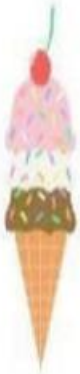

I ___ to eat ice-cream.

4.

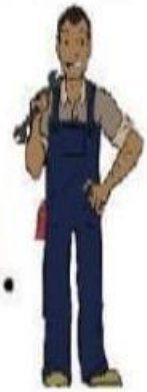

___ man is tall.

5.

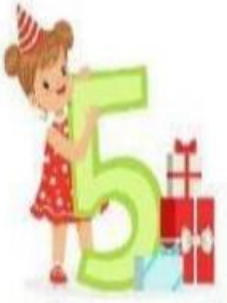

___ am five!

Q9: Fill in the blanks with This or That.

1. _____ is a cap. 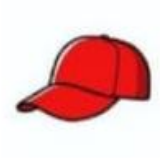

2. _____ is a dog. 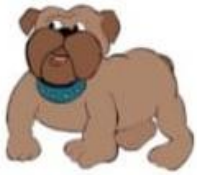

3. _____ is a boy. 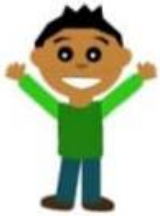

4. _____ is a toy. 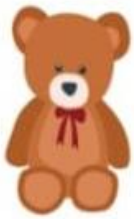

5. _____ is a flower. 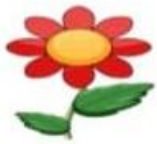

6. _____ is a ball. 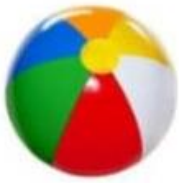

7. _____ is a bed. 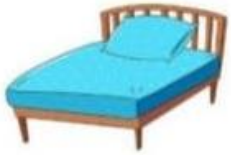

Q10:

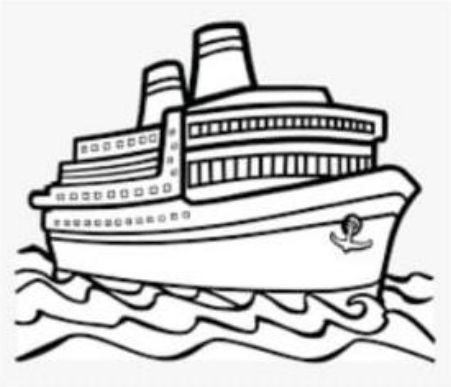

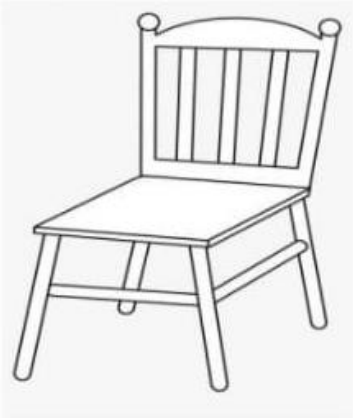

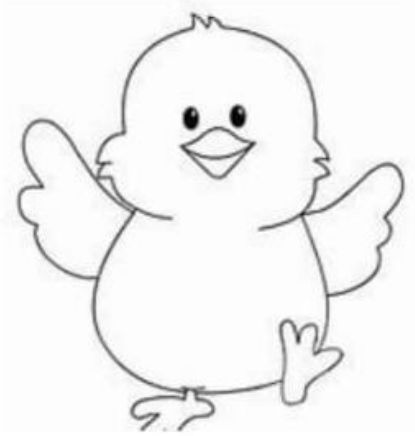

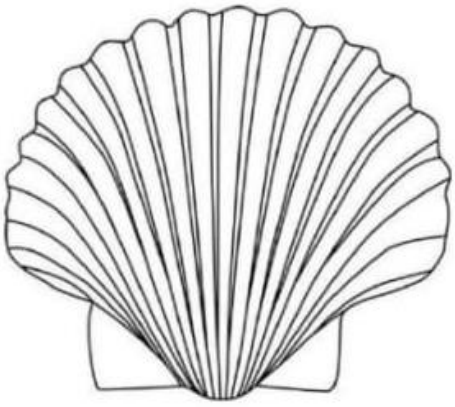

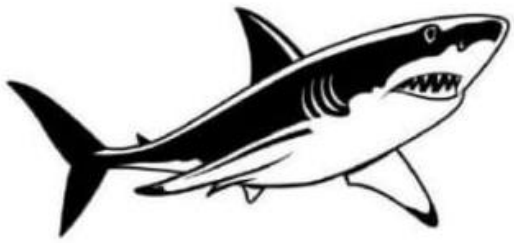

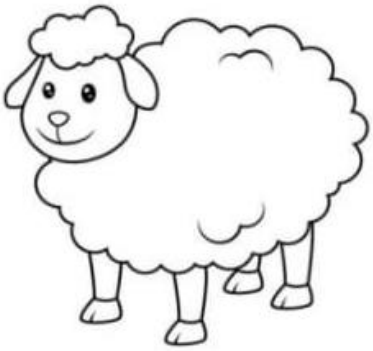

Name the following pictures with 'sh' and 'ch' sound words.

HINDI

दिए गए क्रॉसवर्ड ग्रिड में छुपे हुए शब्द ढूँढें और चित्रों में रंग भरें-

ता	खा	ती	गा	बा	ना
ला	ट	र	ज	ल	क
बा	द	ल	र	क	ह
ज	हा	ज	छा	ता	ल
आ	म	गा	य	व	वा
क	मी	ज़	ह	न	ई

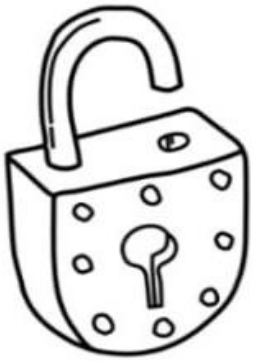

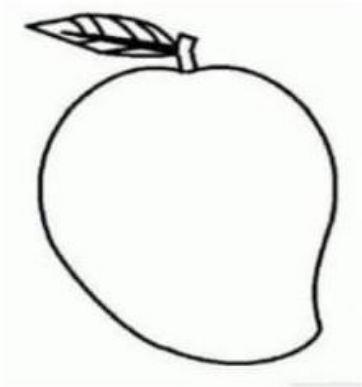

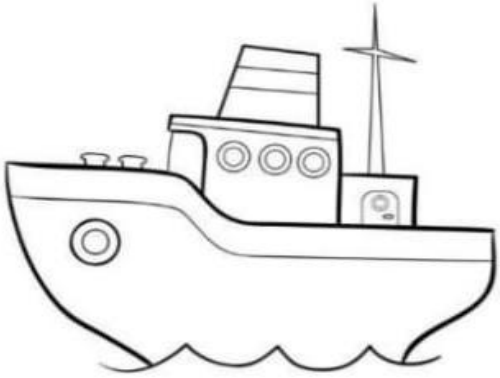

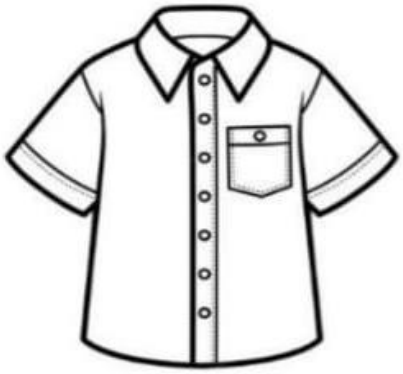

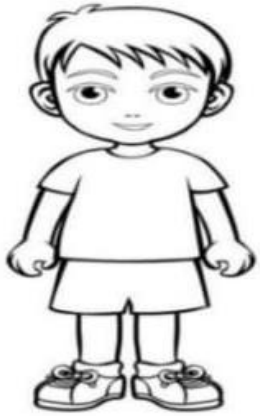

वस्तुओं को पहचानकर उनके नाम लिखें और रंग भरें -

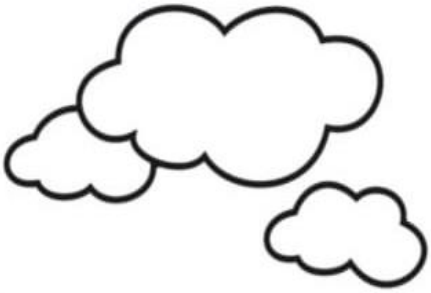

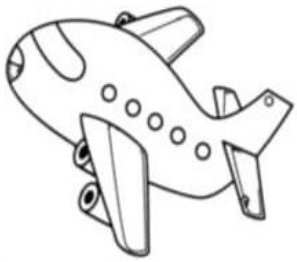

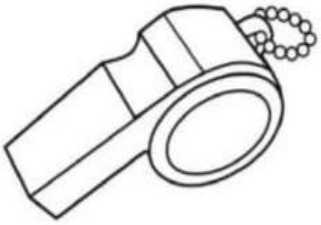

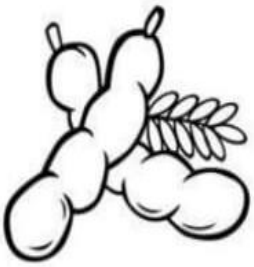

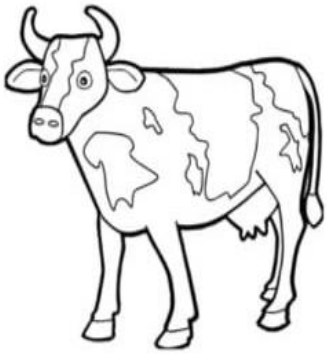

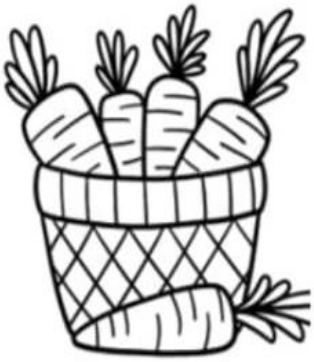

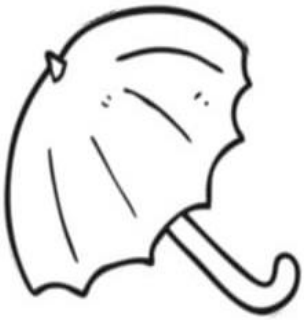

INFORMATION TECHNOLOGY

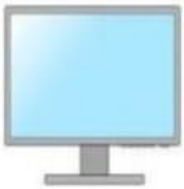

Activity-1:

Identify and match the computer parts with their names.

1.

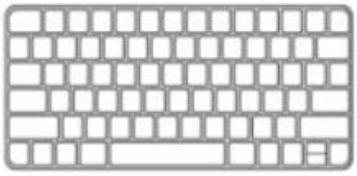

Keyboard

2.

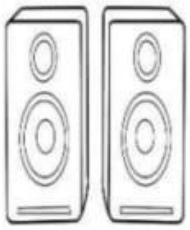

Mouse

3.

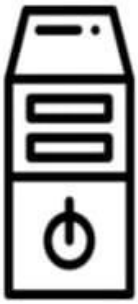

Monitor

4. **CPU**

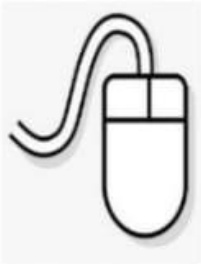

5. **Speakers**

Activity 2:

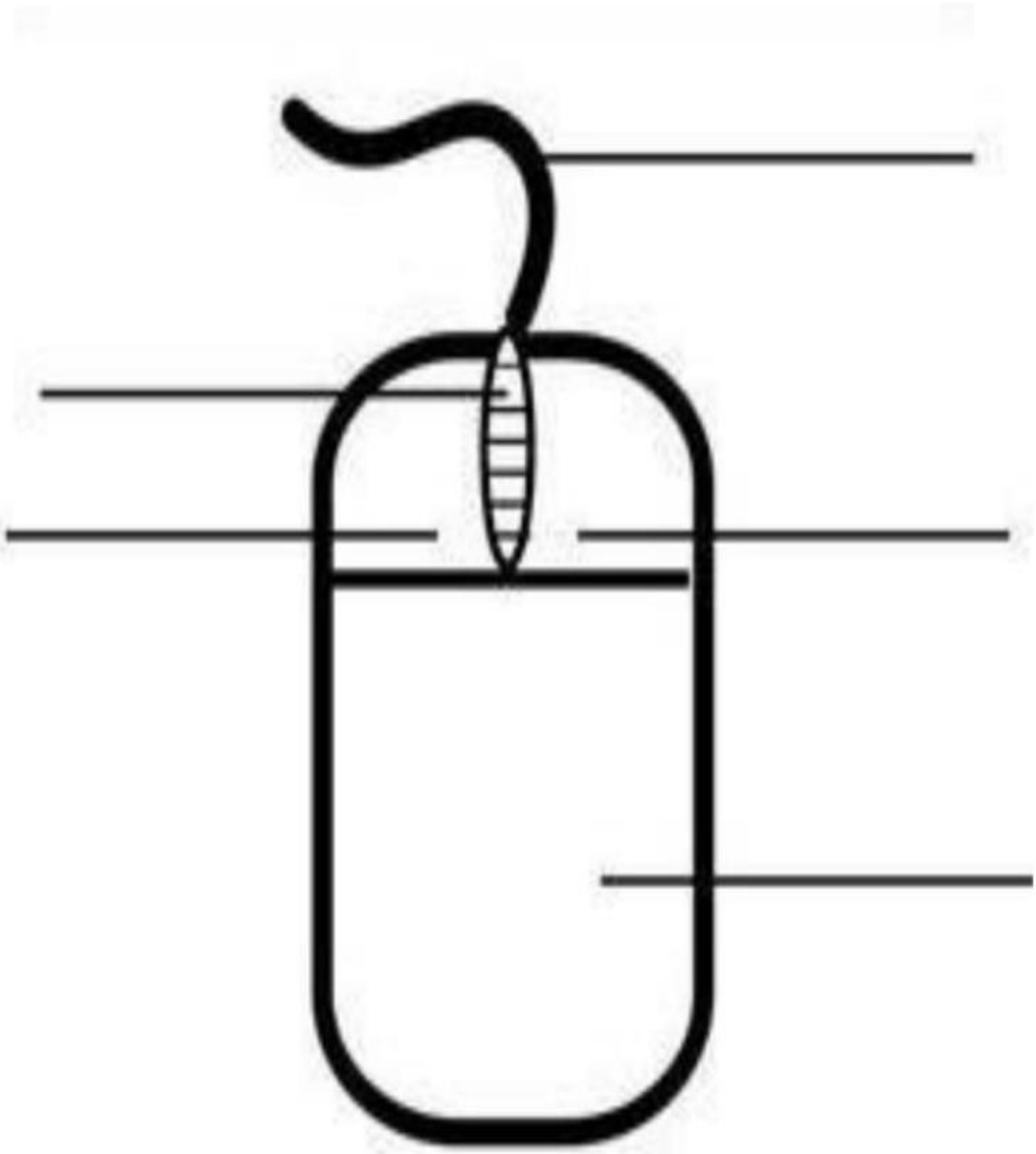

Label the parts of computer mouse using help box and colour it beautifully.

Left Button	**Body**	**Right Button**	**Scroll Wheel**	**Wire**